1. У квадратић упиши потребан број.

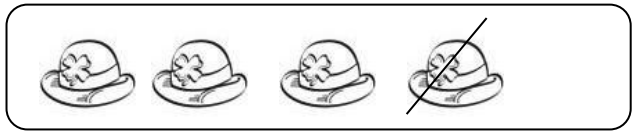

□ – □

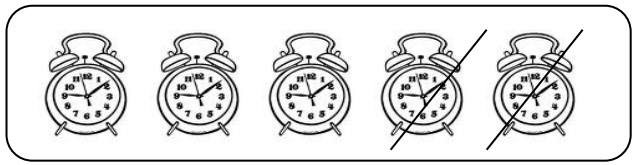

□ – □

2. Напиши једнакост и израчунај.

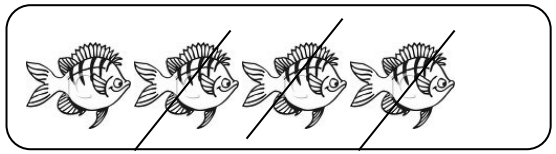

□ – □ = □

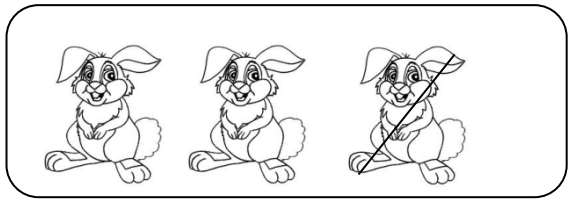

□ – □ = □

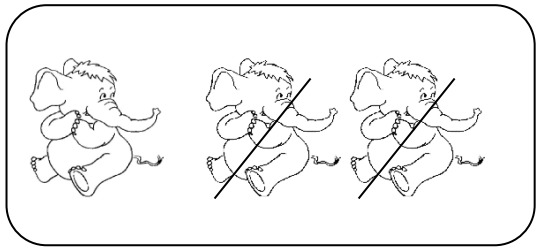

□ – □ = □

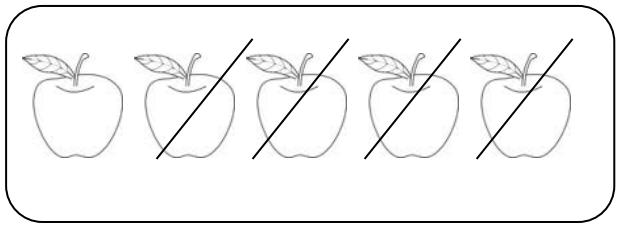

□ – □ = □

1. У квадратић упиши потребан број.

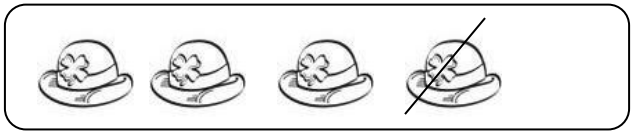

□ – □

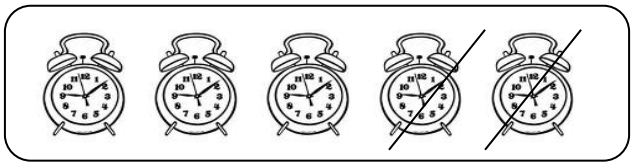

□ – □

2. Напиши једнакост и израчунај.

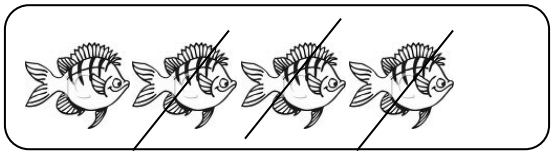

□ – □ = □

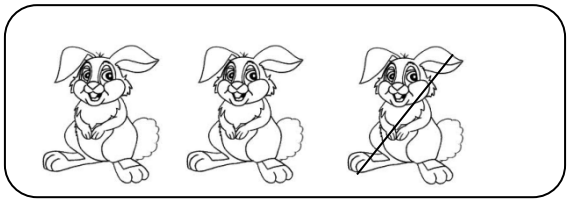

□ – □ = □

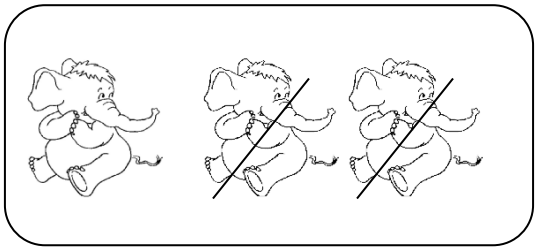

□ – □ = □

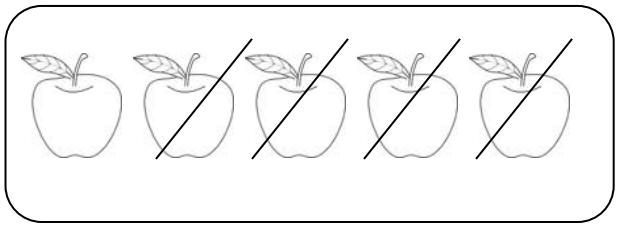

□ – □ = □

uciteljskikutak.wordpress.com